サル

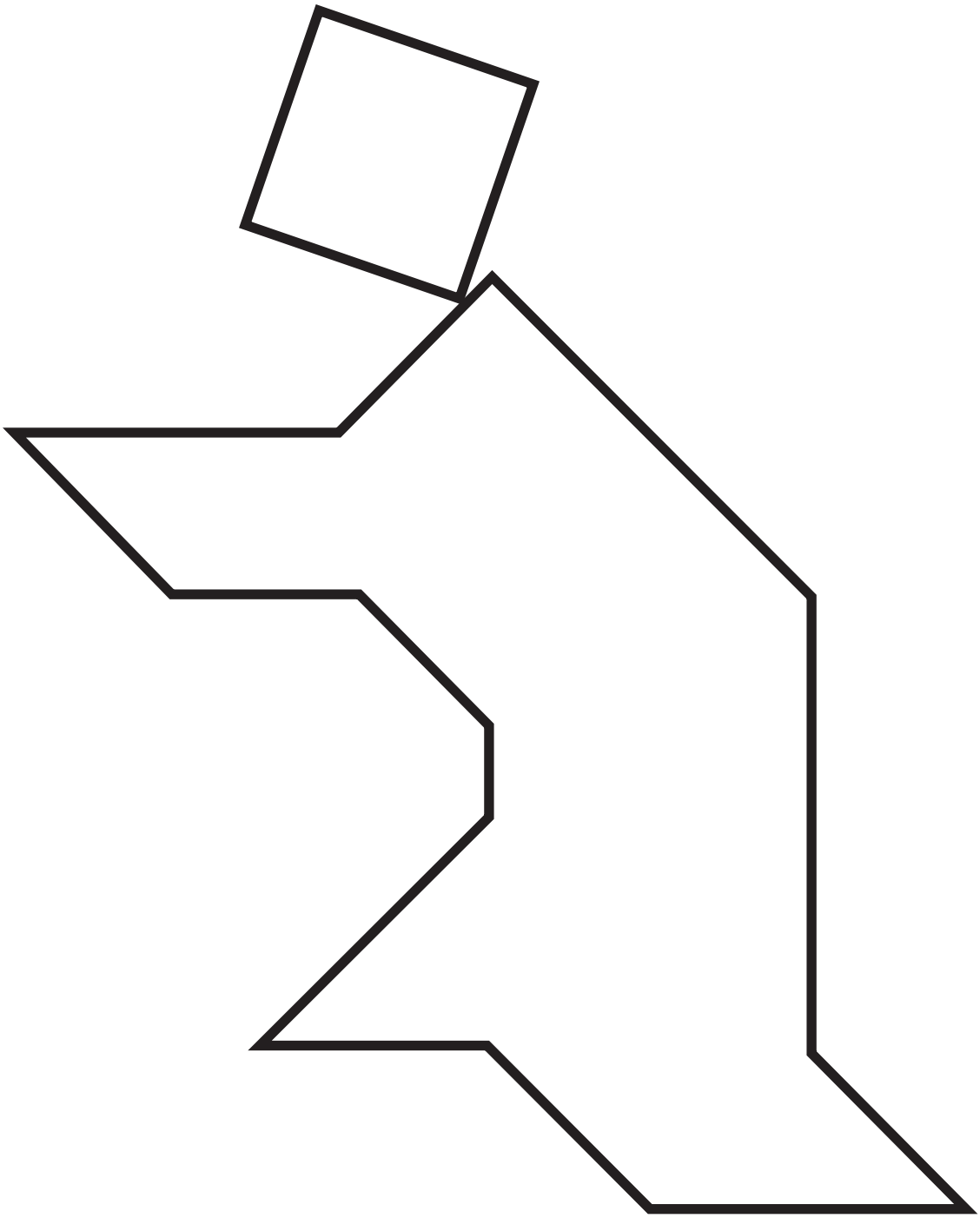

飛ぶ

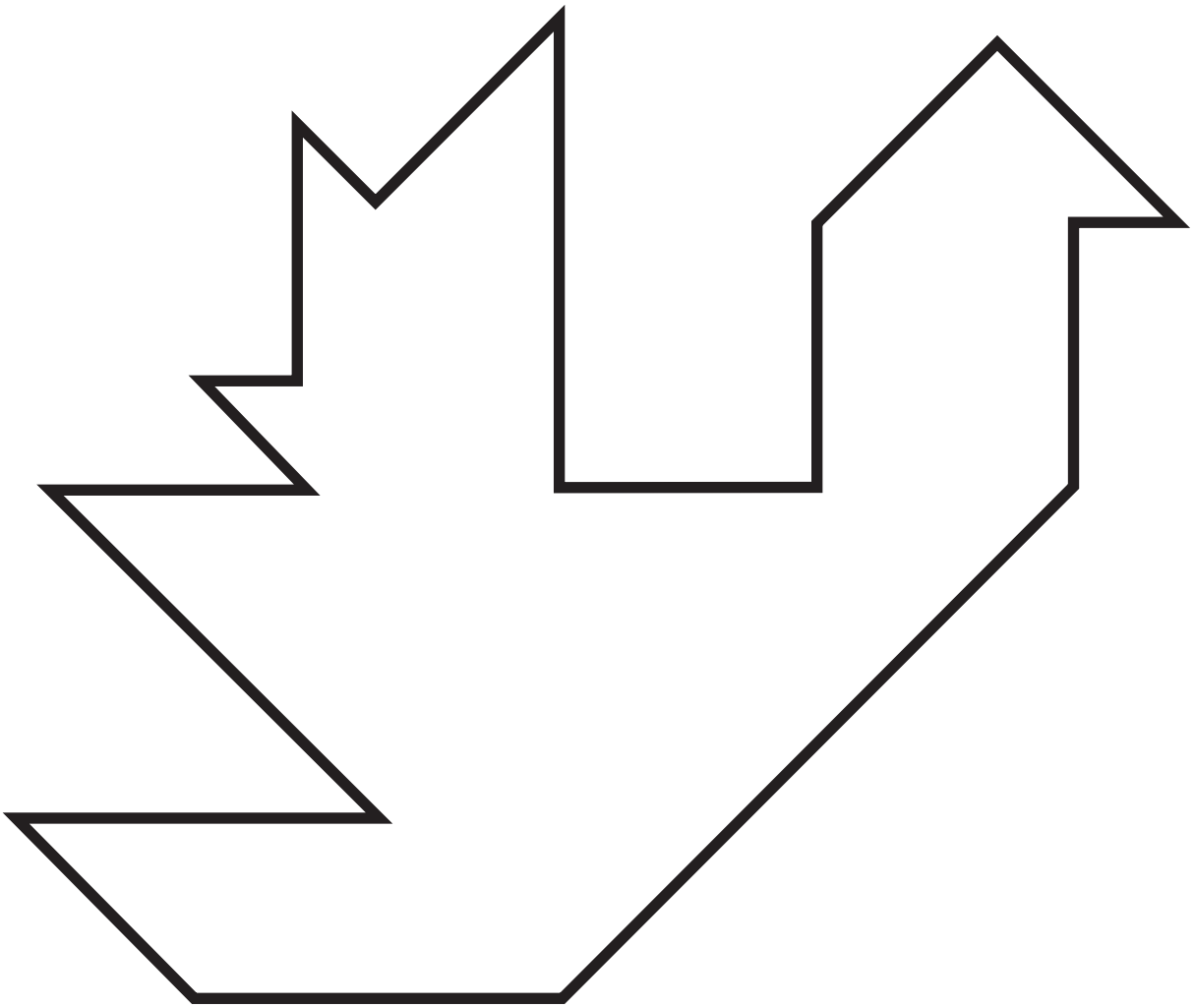

ライオン

①

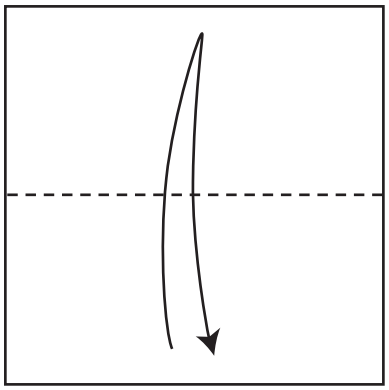

半分に折り、折り目をつけて
もとにもどす

②

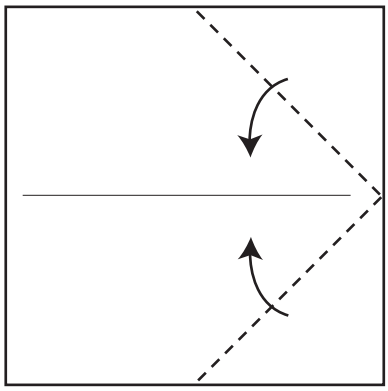

かどを中心に合わせて
矢印の方へ折る

③

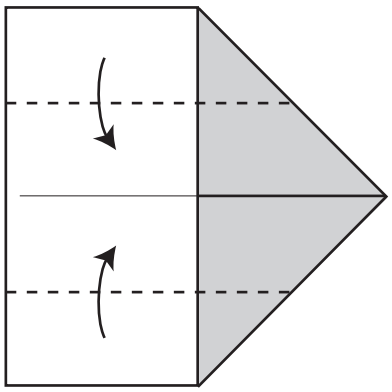

中心に合わせて矢印の方へ折る

④

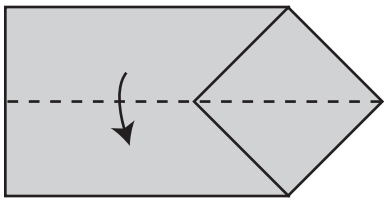

矢印の方へ半分に折る

⑤

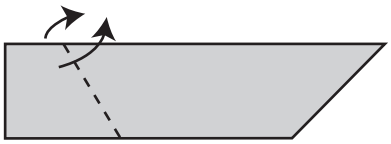

点線の位置で矢印の方へ
かぶせ折りにする

⑥

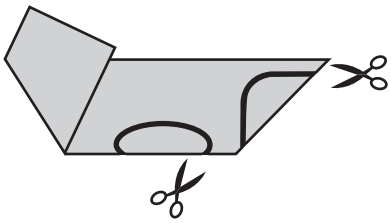

太線のところを切る

⑦

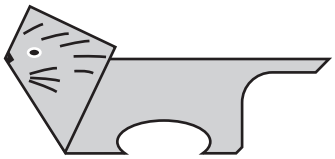

顔をかいてできあがり

水面の姿

左の絵を水面にうつすとどうなりますか。右の中から見つけて○をしてください。

(1)

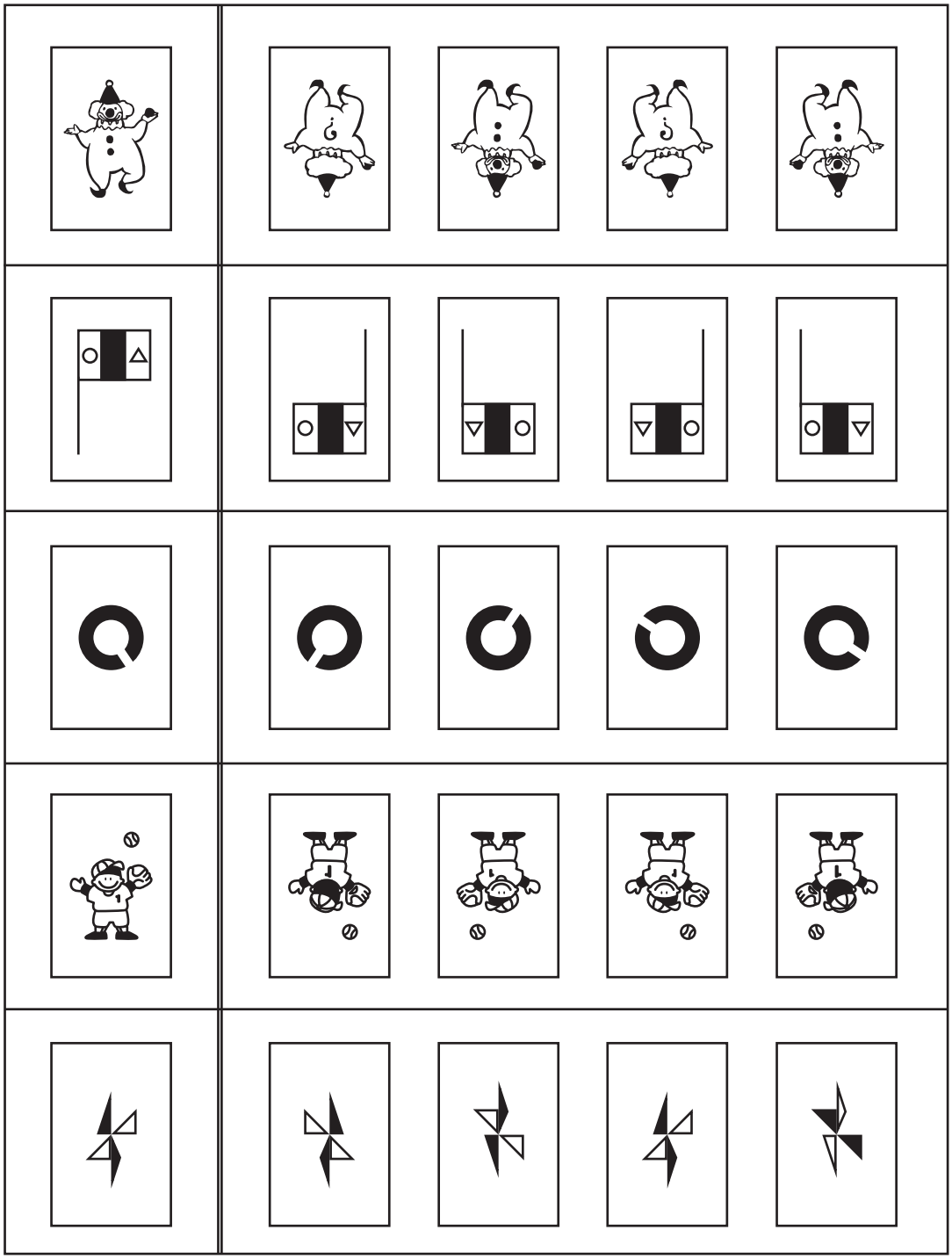

(2)

(3)

(4)

(5)

水面の姿

左の絵を水面にうつすとどうなりますか。右の中から見つけて○をしてください。

(1)

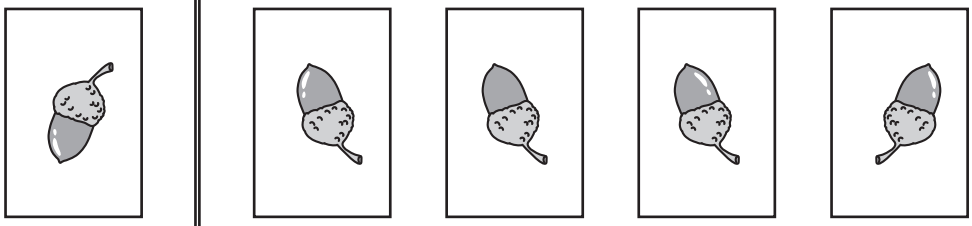

(2)

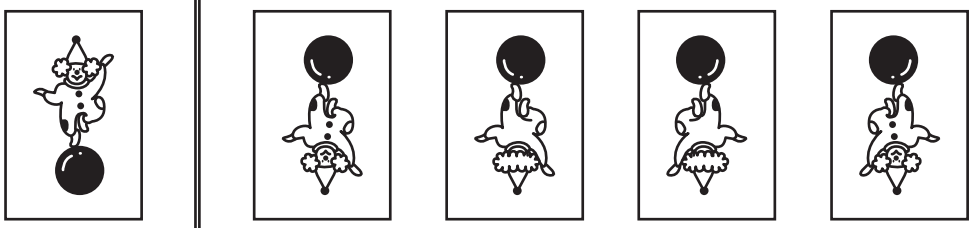

(3)

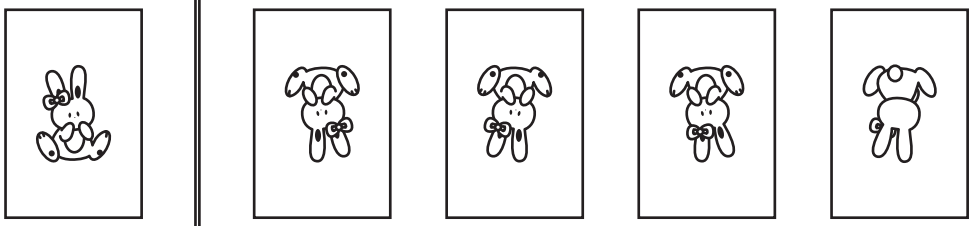

(4)

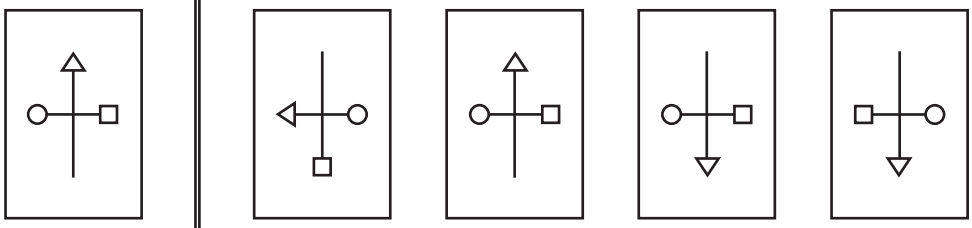

(5)

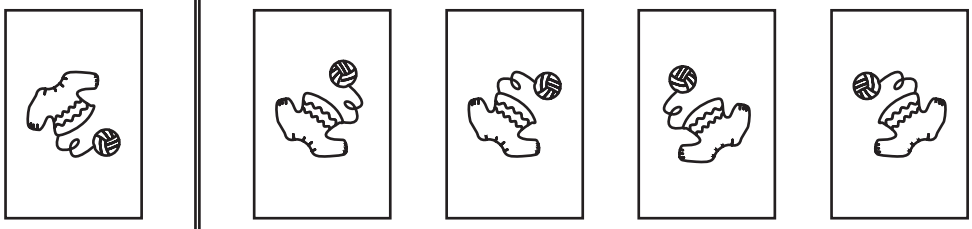

合わせるといくつですか

（　　）の中に式と答えを書いてください。

(1)

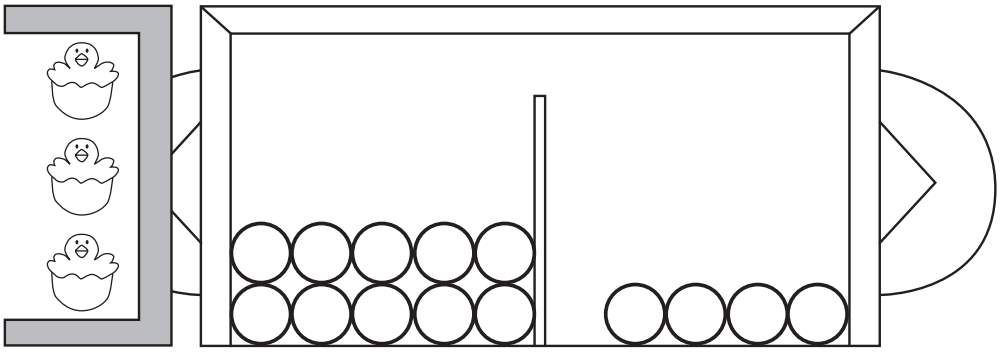

（　　）

(2)

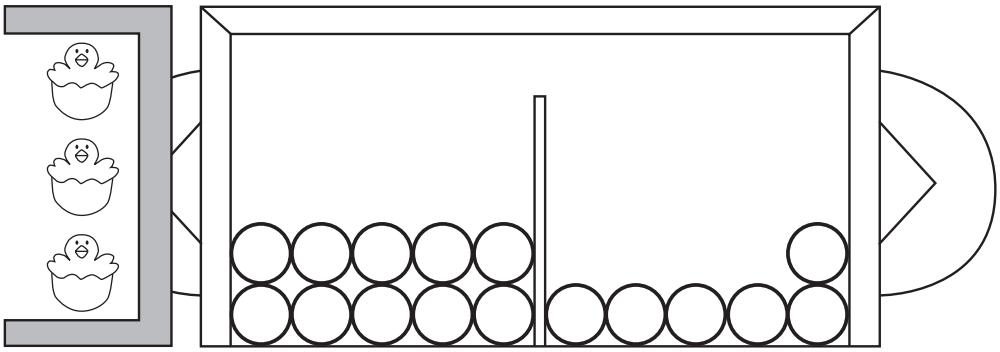

（　　）

(3)

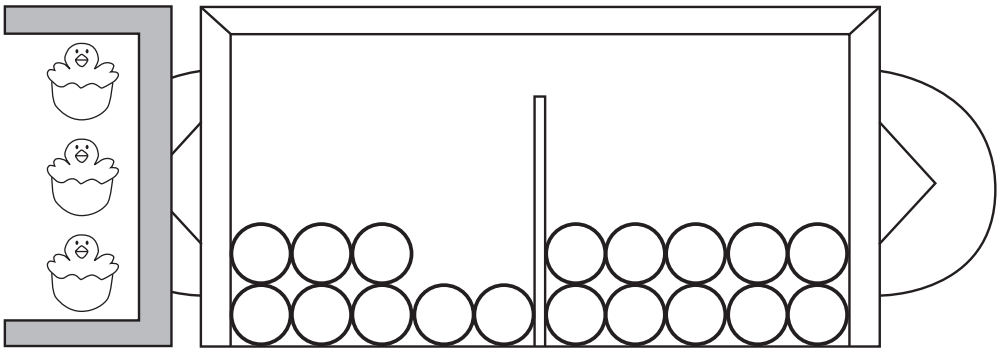

（　　）

合わせるといくつですか

（　　）の中に式と答えを書いてください。

(1)

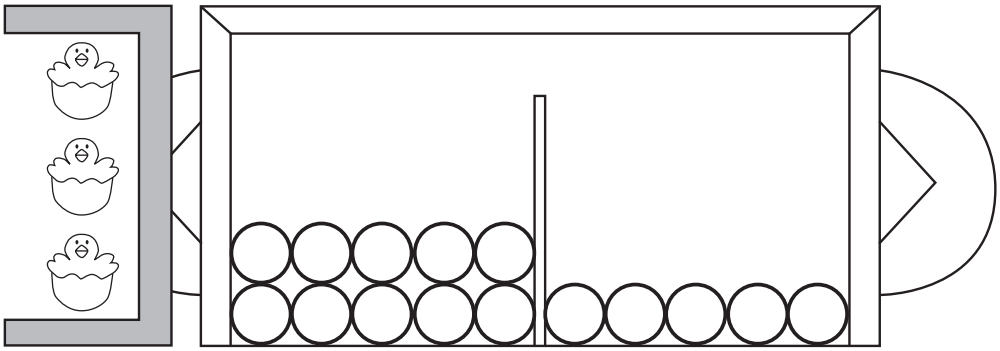

（　　）

(2)

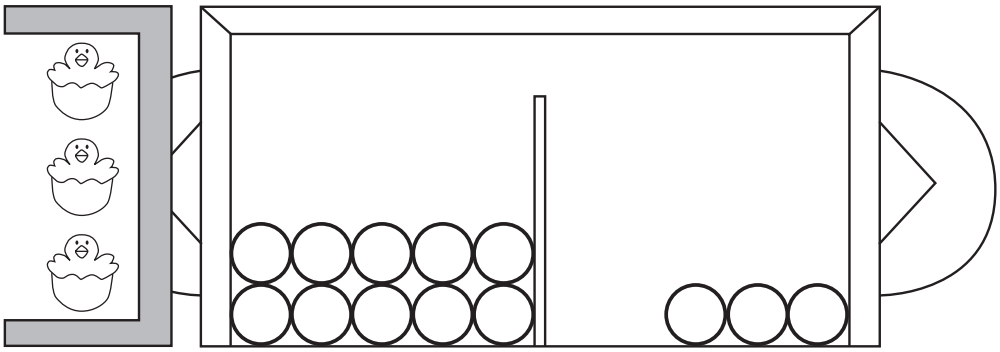

（　　）

(3)

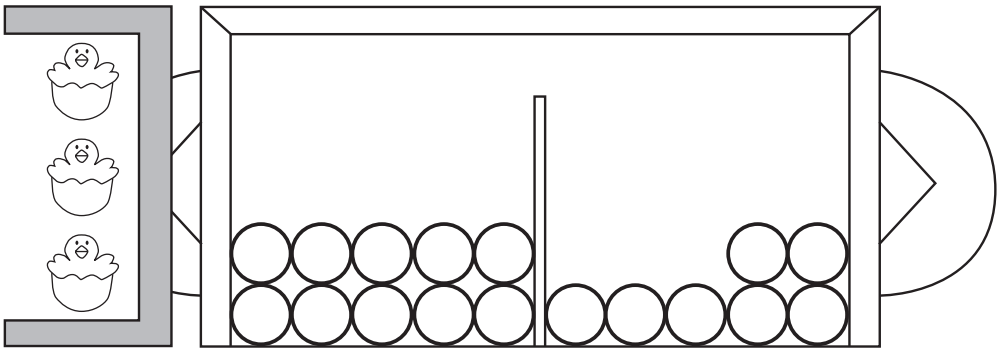

（　　）

計算問題

次の計算をしてください。

(1) １０＋３＝

(2) １０＋６＝

(3) １０＋７＝

(4) １０＋５＝

(5) １＋１０＝

(6) １０＋８＝

(7) ２＋１０＝

(8) １０＋４＝

(9) ９＋１０＝

しりとり

⑴は、ネコのように、名前が２つの音でできているもののしりとりです。⑵は、タヌキのように名前が３つの音でできているもののしりとりです。⑶は、名前の音が２つ、３つ、４つと増えていくしりとりです。あいているところに入るものを、それぞれ右から選んで○をしてください。

⑴

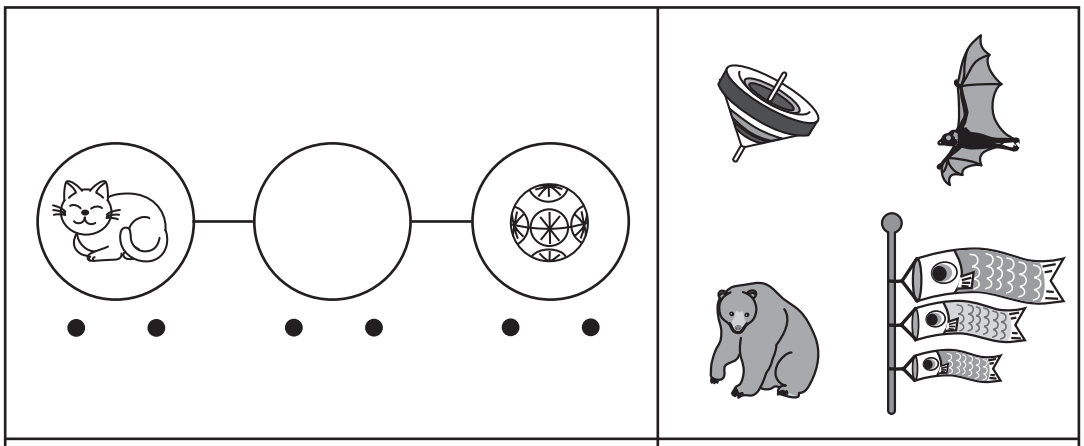

⑵

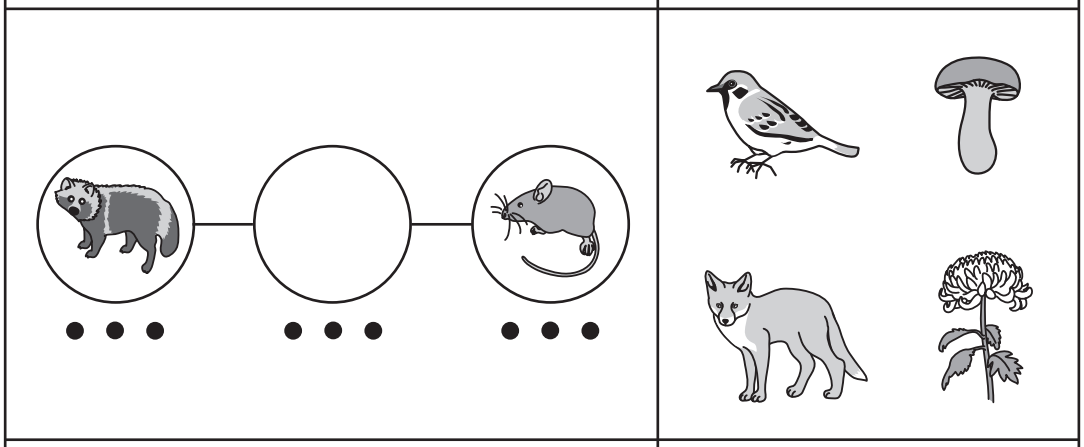

⑶

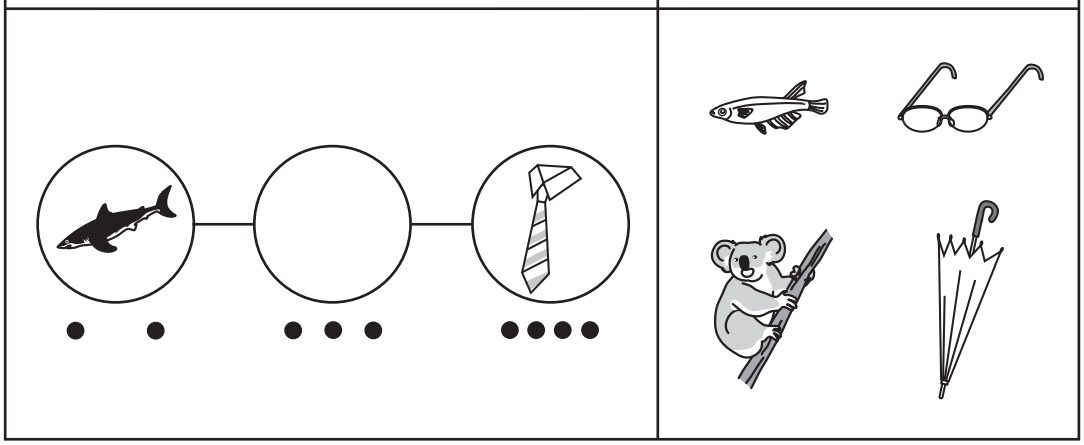

童話

同じお話に出てくるもの同士、●と●を線で結んでください。

(1)

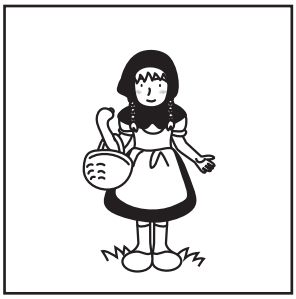

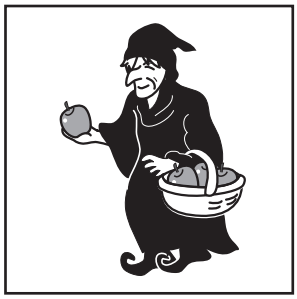

(2)

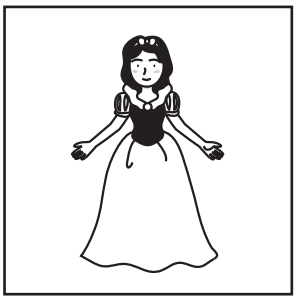

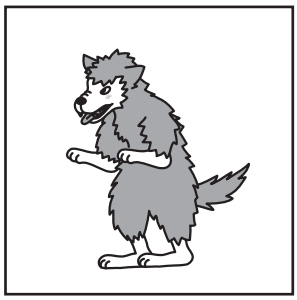

(3)

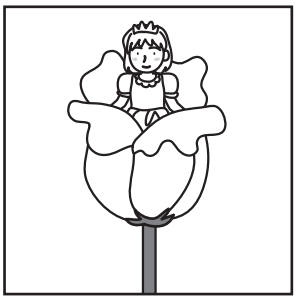

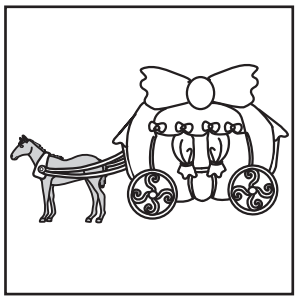

(4)

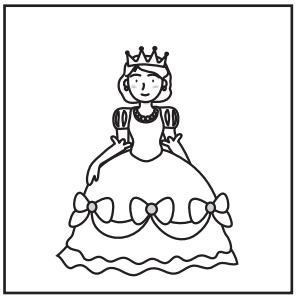

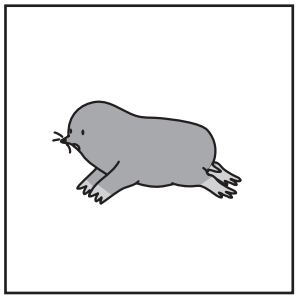